Name: _____ Rechnen am Rechenstrich

**1.** Finde verschiedene Wege die Minusaufgabe **19 - 14** zu rechnen.

Wie gehst du vor? Zeige mit **Forschermitteln.**

19

19

19

19

★ **Beschreibe** den Rechenweg, den du am besten findest.

Mein Rechenweg heißt:



Mathe inklusiv mit PIKAS – 2016 ©